* **3** **a.** Indique le score obtenu par chaque joueur.

b. Qui a marqué le plus de points ?

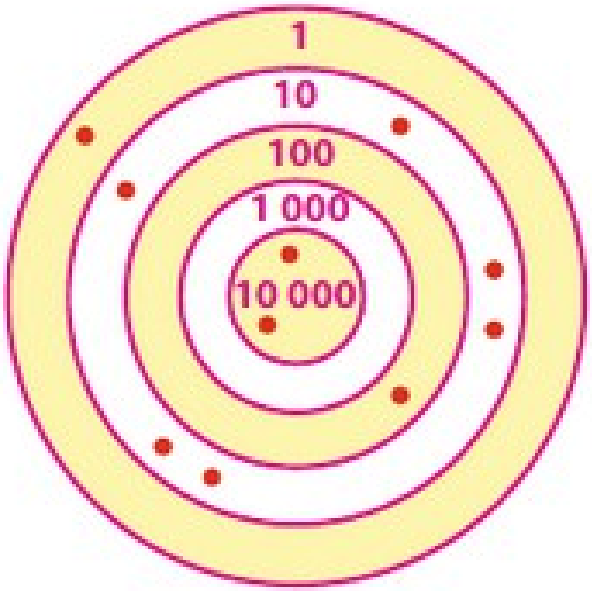

Cible de Tiphaine

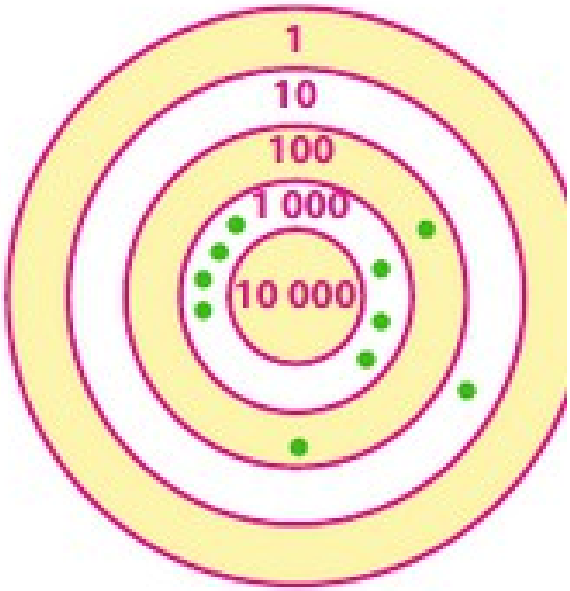

Cible de Gabriel

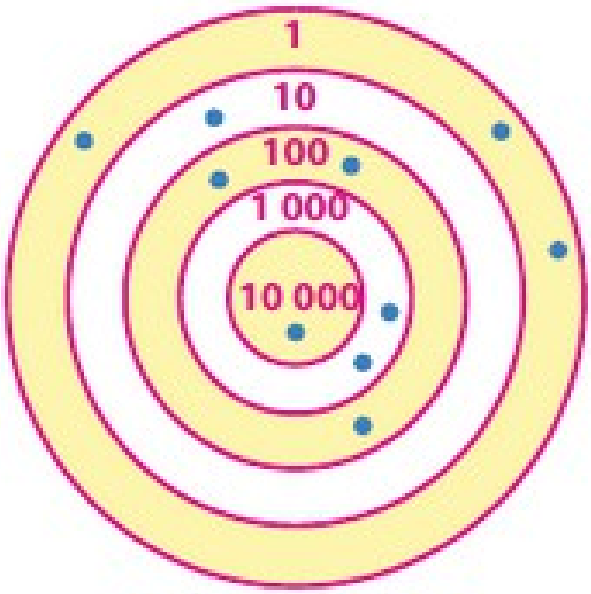

Cible de Sékou

* **6**

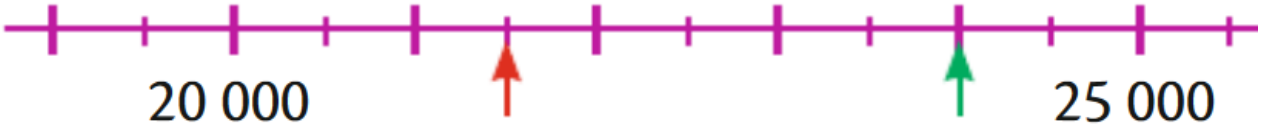

a. Place les nombres sur la droite graduée.

22 000	19 500	23 500	20 500	24 500

b. Quels nombres correspondent aux positions indiquées par les flèches rouge et verte ?

** **7****

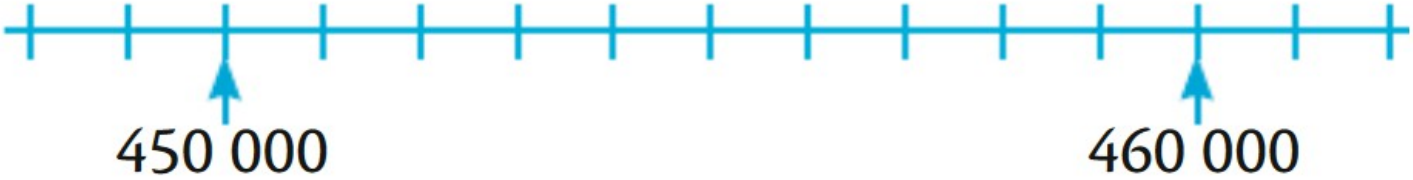

****Recopie et place les nombres suivants sur la droite :**

453 000	448 000	456 000
451 000	462 000	459 000